三上 評量示例 第02回

第2章 10000以內的數

三年　　班　　號
姓名：

1 數一數，並寫出有多少。

1

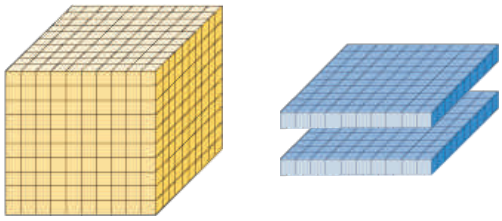

2

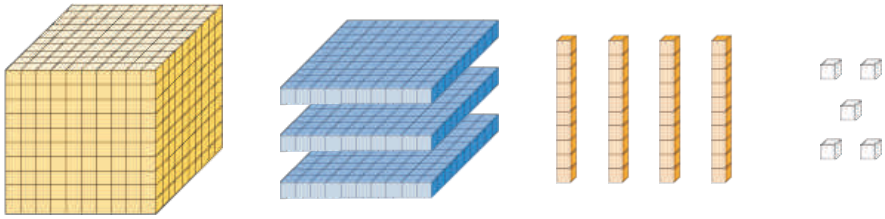

3

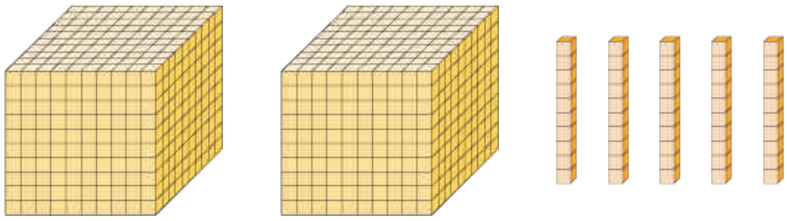

4

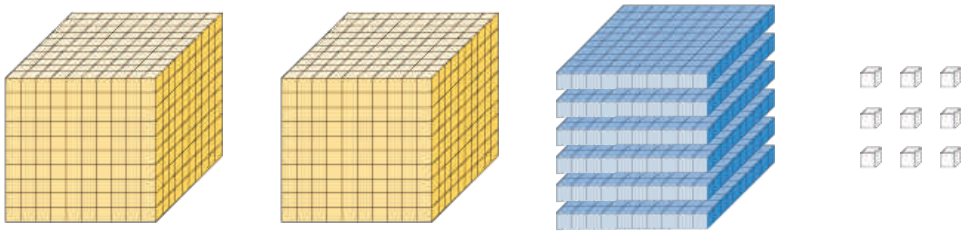

5

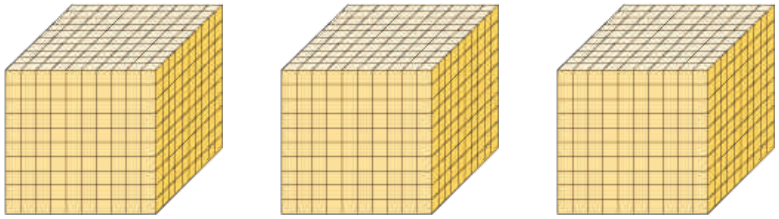

2 將ㄅ、ㄆ、ㄇ、ㄈ、ㄉ、ㄊ填在格子裡。

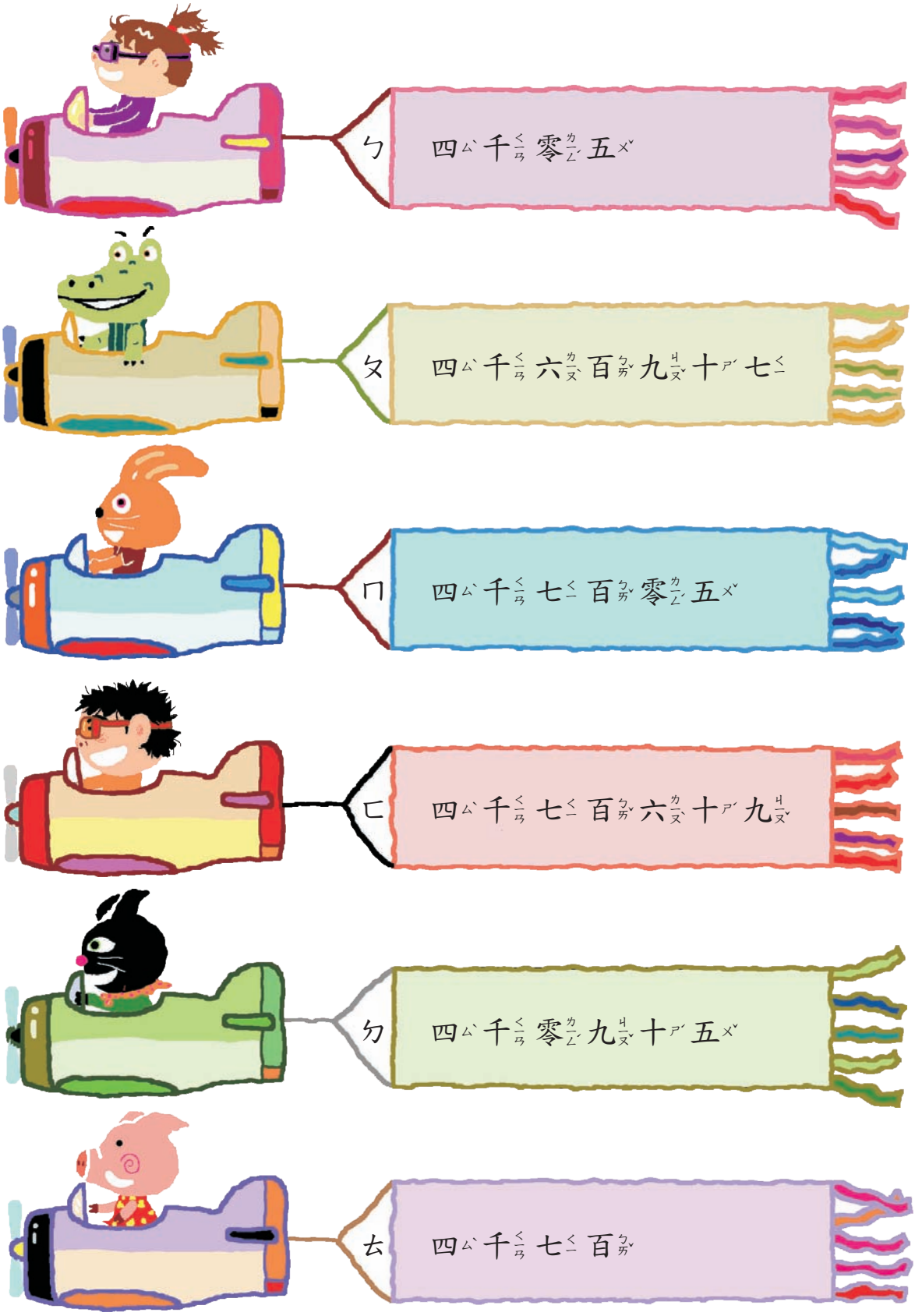

4705	4700	4769	4697	4095	4005

3 下列各題中的 8 是多少？ 寫寫看。

1

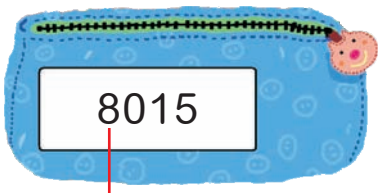

2

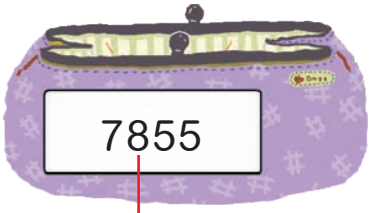

3

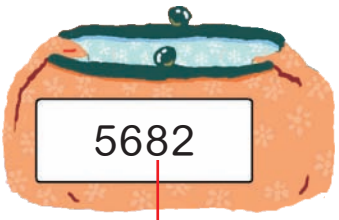

4 看著四位數 3460， 回答下面的問題。

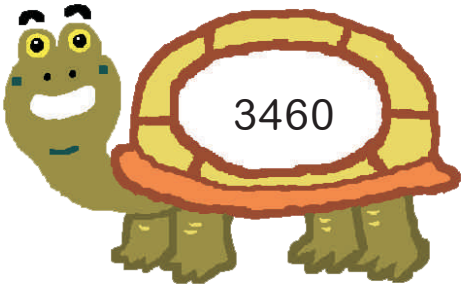

1 數字 ☐ 在千位， 它的值是 ☐ 。

2 數字 6 在 ☐ 位， 它的值是 ☐ 。

3 數字 ☐ 在個位， 它的值是 ☐ 。

5 圈出比較大的數。

1

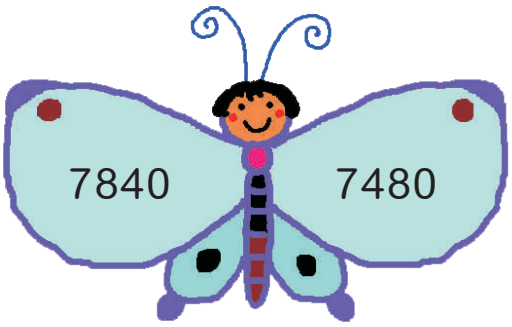

2

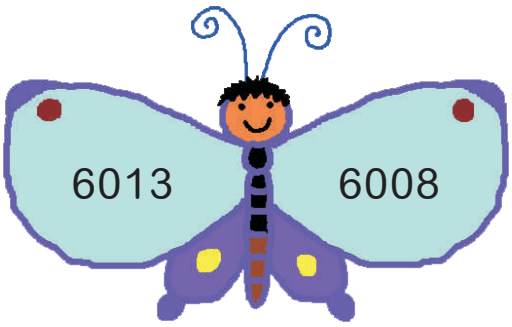

6 圈出最小的數。

1

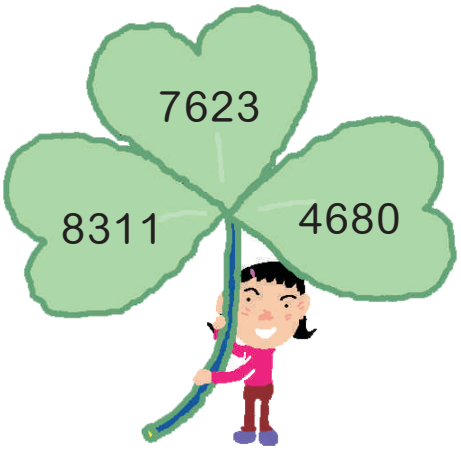

2

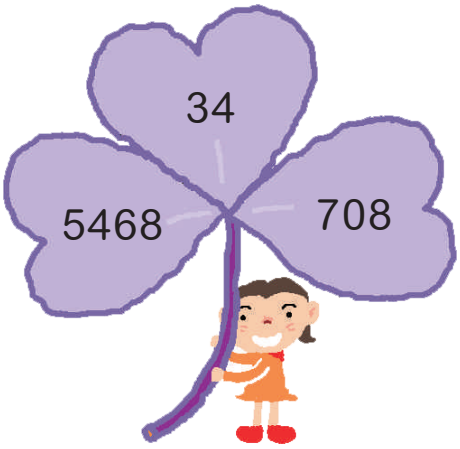

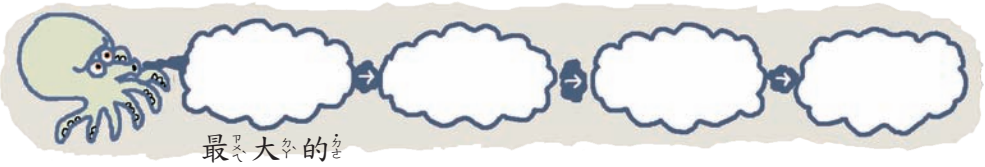

7 將下列各數由最大排到最小。

2354 3542
4321 4213

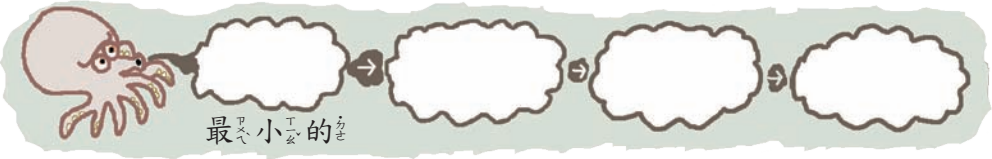

8 將下列各數由最小排到最大。

508 16
4231 1243

9 完成下面的數列樣式。

1

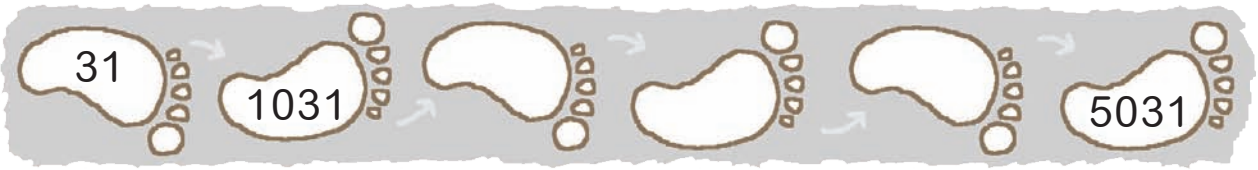

2

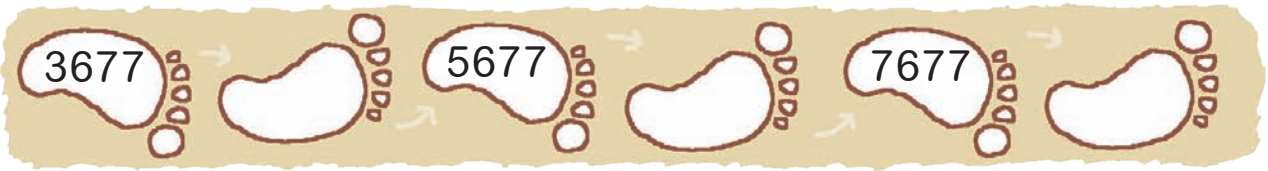

10 把各題中的 4 個數字由小到大排列出來。

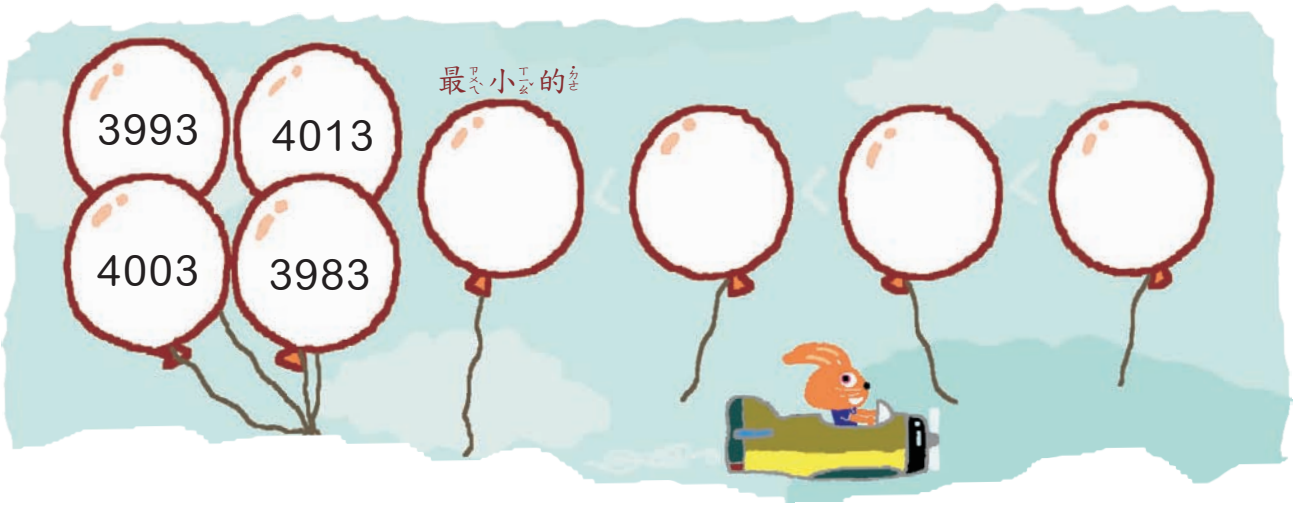

11 把各題中的 4 個數字由大到小排列出來。

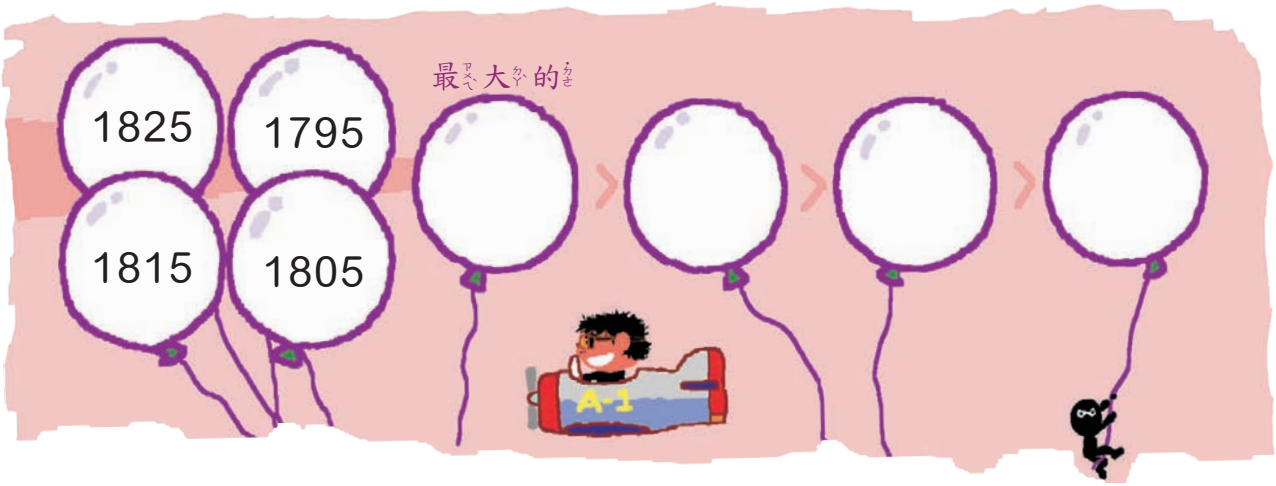

12 把偶數積木塗上顏色， 用這些字母拼一個字。

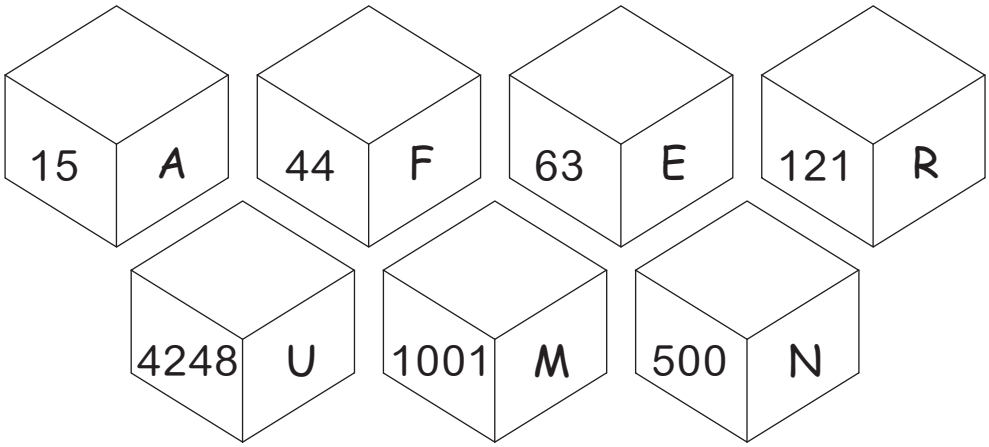

13 把奇數積木塗上顏色，用這些字母拼一個字。

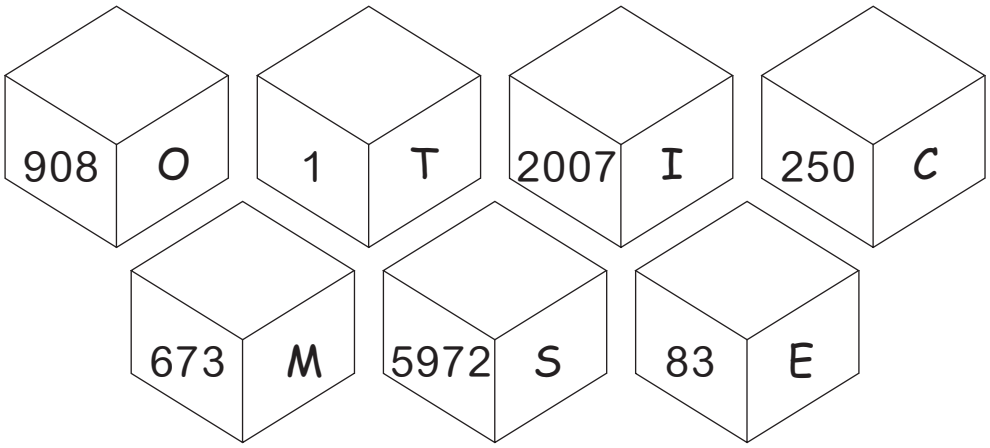

14 下面這個螢幕上的四位數缺了最後一個數字。

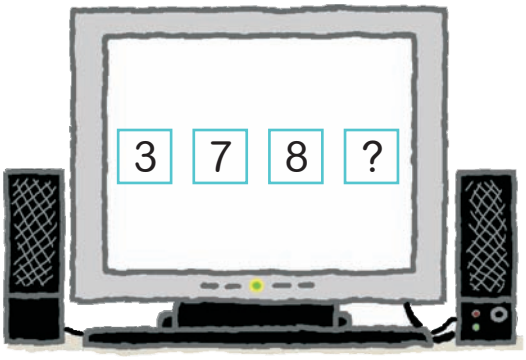

1 寫出所有可能的四位偶數。

2 寫出所有可能的四位奇數。